1 REëLMATIGE DRIEHOEK

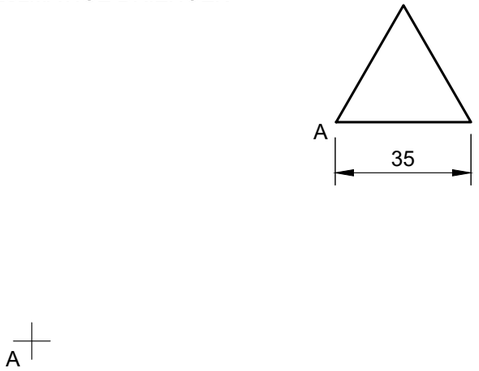

PUNT BEHAAL	
MAXIMUM	5

2 REëLMATIGE DRIEHOEK

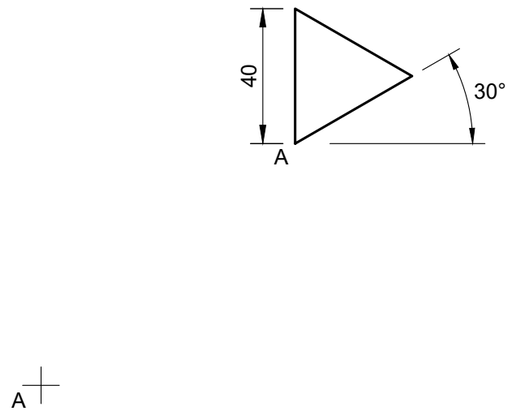

PUNT BEHAAL	
MAXIMUM	5

3 REëLMATIGE DRIEHOEK

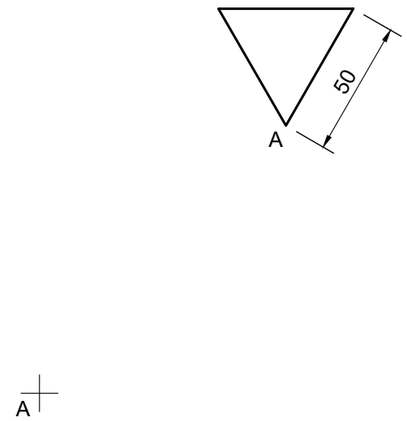

PUNT BEHAAL	
MAXIMUM	5

VRAAG: REëLMATIGE VEELHOEKE

Gegee:
Verskeie opdragte met vrae betrekking op reëlmatige veelhoeke.

Instruksies:
Gebruik die gegewe beginposisie A en kopieër die gegewe veelhoek.
Bepaal by elke vraag die middelpunt van die veelhoek en benoem dit Q.

Let wel:
Toon alle konstruksielyne
Punte sal afgetrek word vir die volgende:

- slordige en foutiewe lynkwaliteit
- meetfoute met `n toleransie groter as 1 mm.

[50]

4 REëLMATIGE VIERKANT

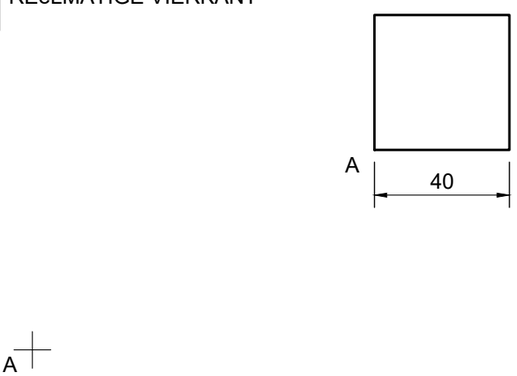

PUNT BEHAAL	
MAXIMUM	5

5 REëLMATIGE VIERKANT

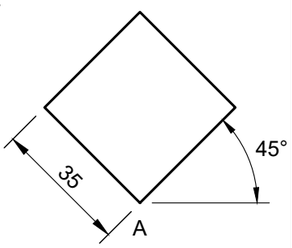

PUNT BEHAAL	
MAXIMUM	5

6 REëLMATIGE VIERKANT

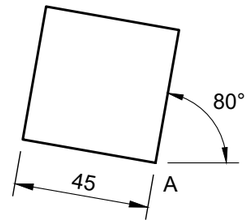

PUNT BEHAAL	
MAXIMUM	5

7 REëLMATIGE VIERKANT

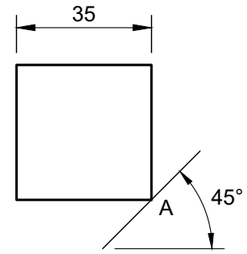

PUNT BEHAAL	
MAXIMUM	5

8 REëLMATIGE VYFKANT

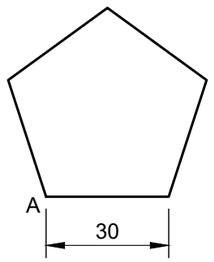

education
Department of Education
FREE STATE PROVINCE

PUNT BEHAAL	
MAXIMUM	5

9 REëLMATIGE VYFKANT

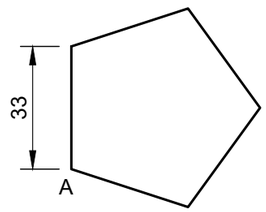

PUNT BEHAAL	
MAXIMUM	5

10 REëLMATIGE VYFKANT

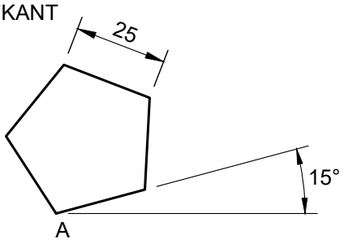

PUNT BEHAAL	
MAXIMUM	5

ASSESSERINGSKRITERIA				
1	Reëlmatige driehoek	5		
2	Reëlmatige driehoek	5		
3	Reëlmatige driehoek	5		
4	Reëlmatige vierkant	5		
5	Reëlmatige vierkant	5		
6	Reëlmatige vierkant	5		
7	Reëlmatige vierkant	5		
8	Reëlmatige vyfkant	5		
9	Reëlmatige vyfkant	5		
10	Reëlmatige vyfkant	5		
	TOTAAL	50		

GEOMETRIESE KONSTRUKSIES	BERAAMDE TYD VIR VOLTOOIING	35 MIN	GRAAD 10	NAAM & VAN		TAAK 2.5	BLADSY 11
	JOU TYD VAN VOLTOOIING	MIN					

KOPIEREG VOORBEHOU